Khởi động

Măng Non

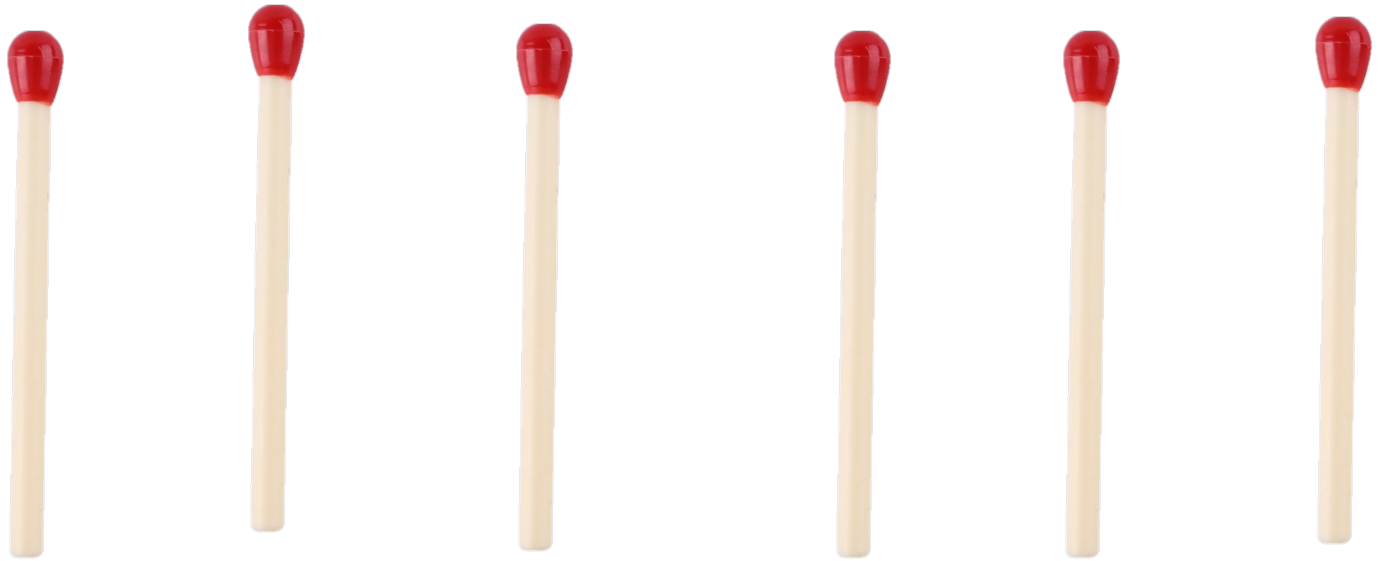

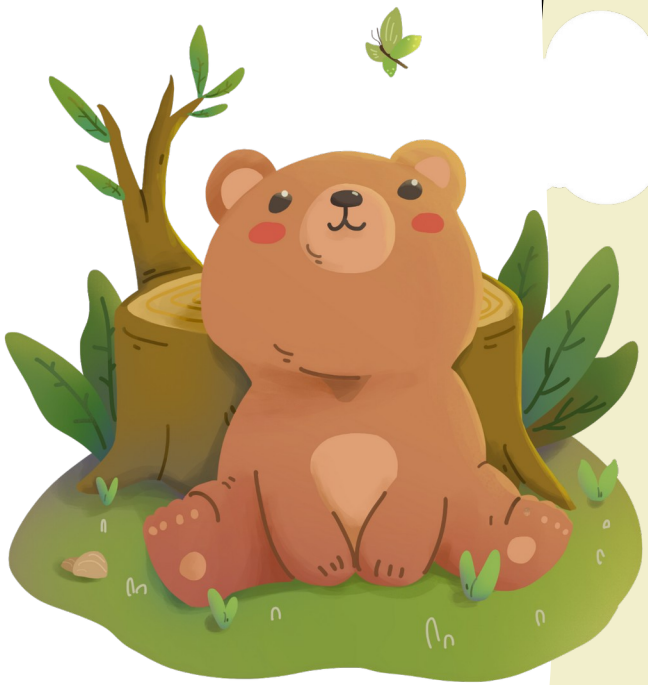

Nêu cách đặt 6 que diêm thành hình chữ nhật.

Chỉ ra các cạnh hình chữ nhật

Măng Non

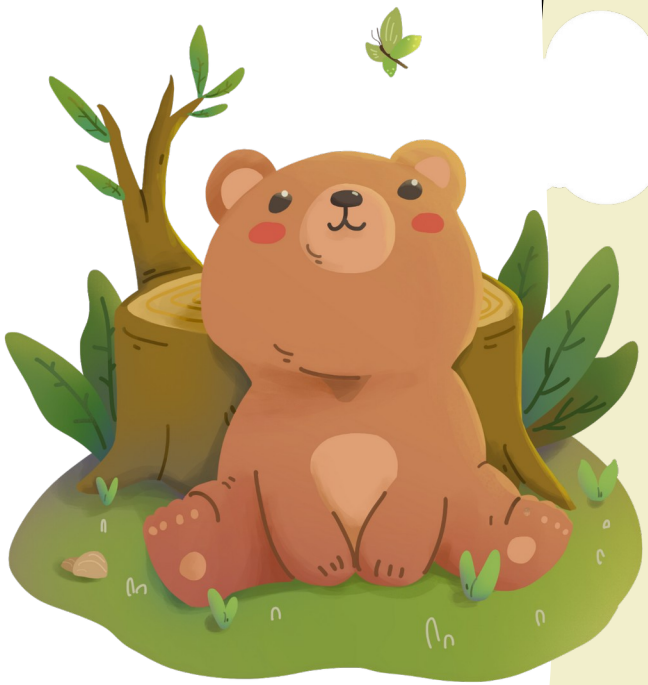

Nêu cách đặt 6 que diêm thành hình chữ nhật.

Chỉ ra các cạnh hình chữ nhật

Măng Non

Thứ Hai ngày 28 tháng 10 năm 2024

Toán

Thực hành vẽ góc vuông, vẽ hình tròn

KHÁM PHÁ

Bài 1:

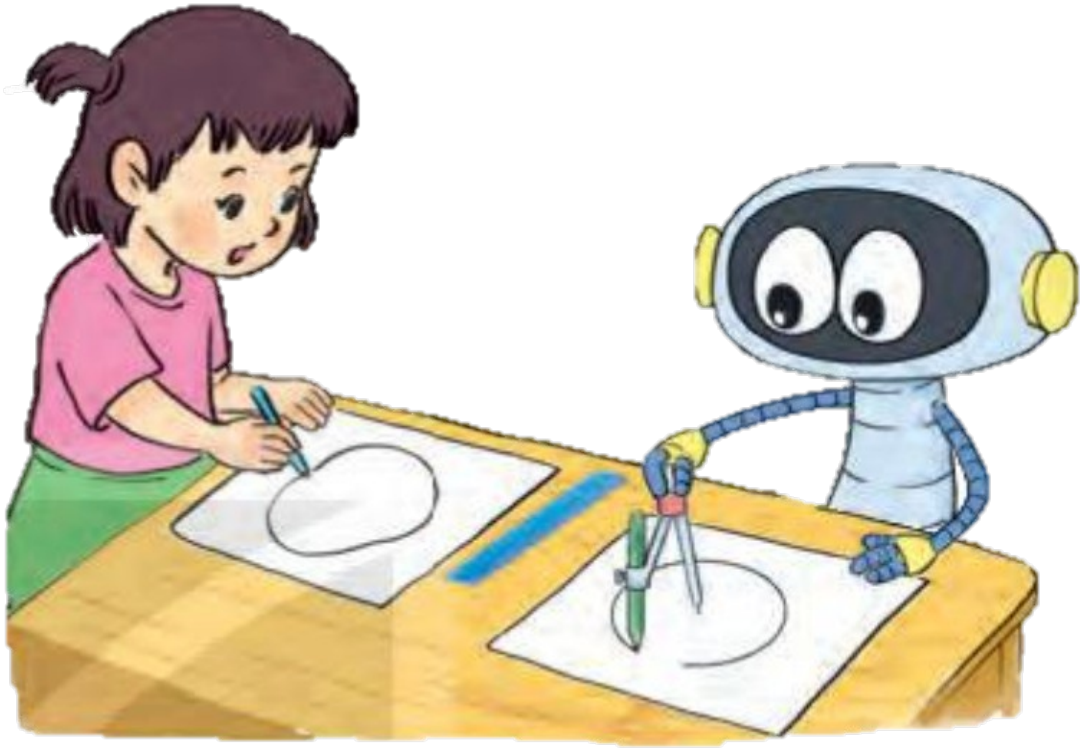

a. Vẽ góc vuông đỉnh A cạnh AB, AC

b. Vẽ đường tròn tâm I

Măng Non

a.

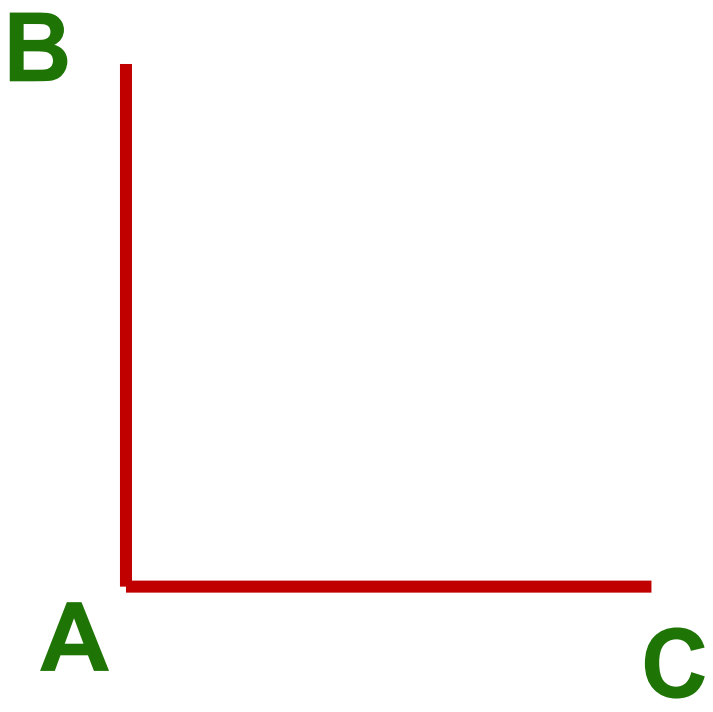

Vẽ góc vuông đỉnh A cạnh AB, AC

Măng Non

b.

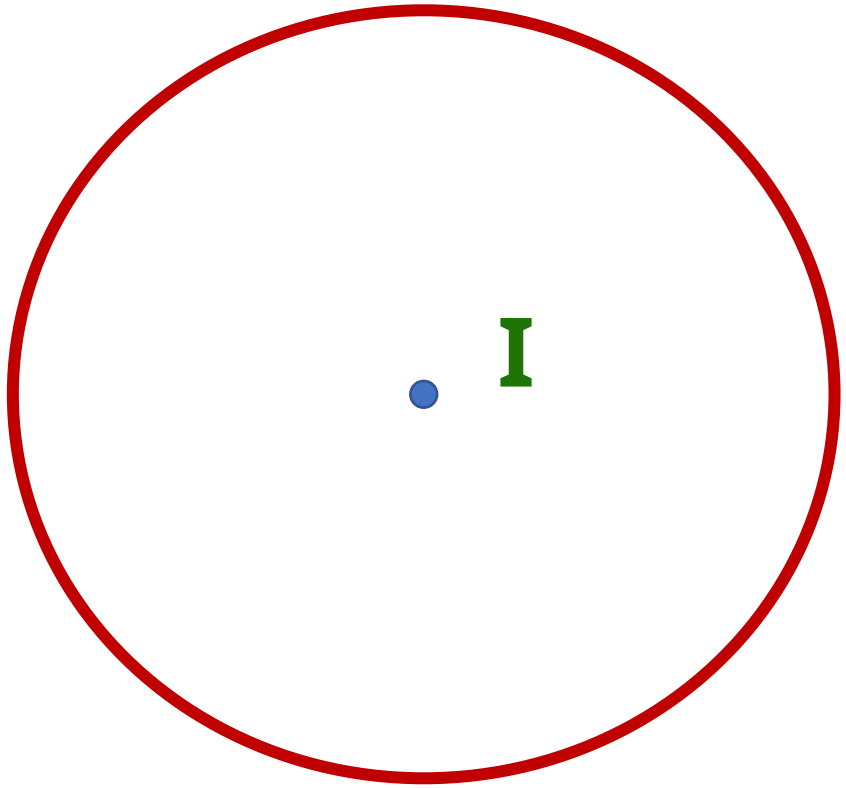

Vẽ đường tròn tâm I

Bài 2:

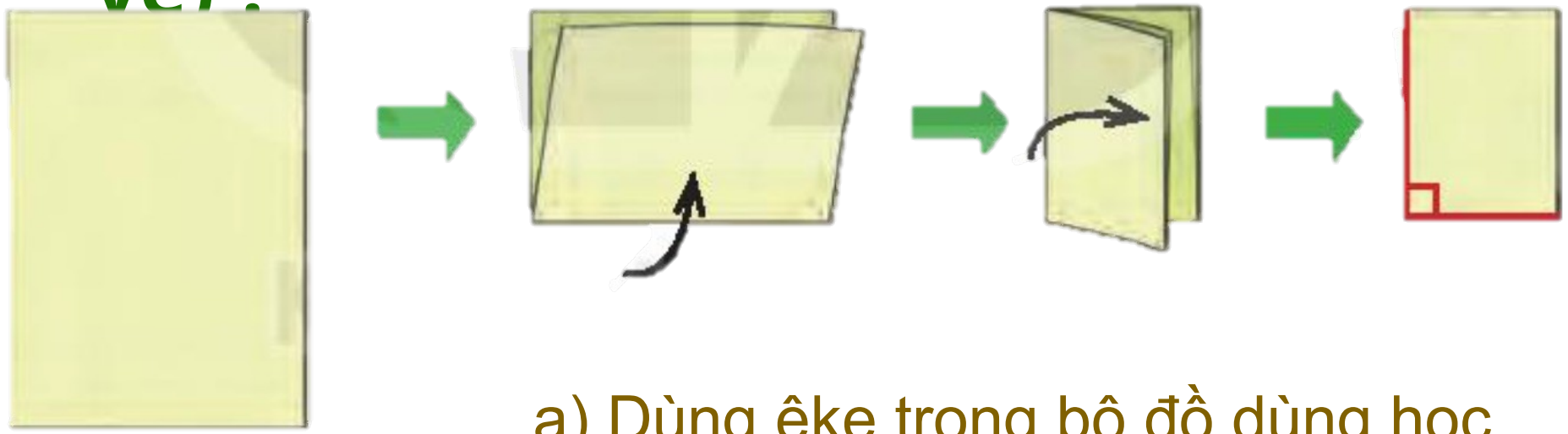

Tự làm ê ke giấy: gấp giấy làm đôi rồi lại gấp đôi tiếp (theo hình vẽ) ?

a) Dùng êke trong bộ đồ dùng học tập của em, hãy kiểm tra lại góc vuông ở êke giấy vừa làm

b)

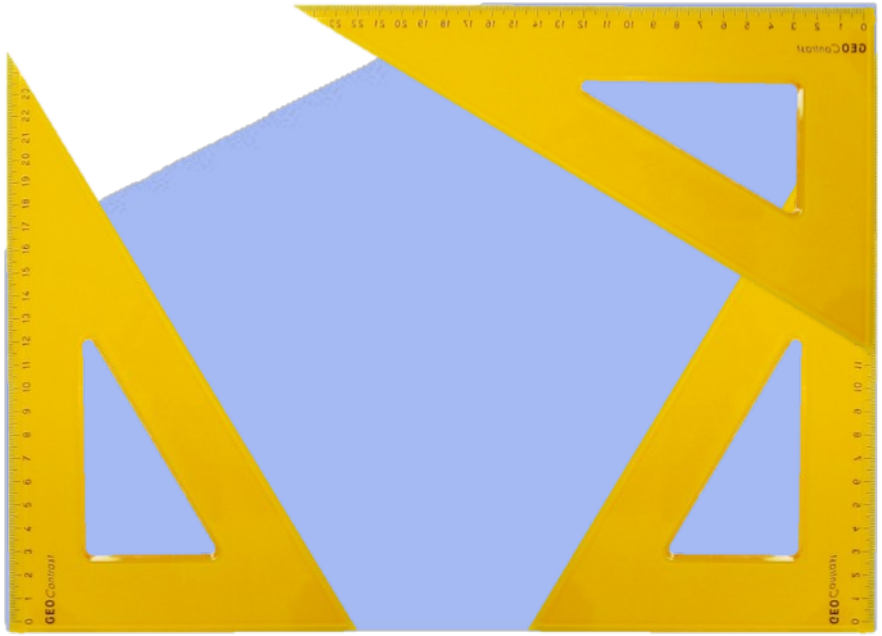

Dùng ê ke giấy vừa làm, em hãy tìm xem trong hình bên có mấy góc vuông?

Bài 3:

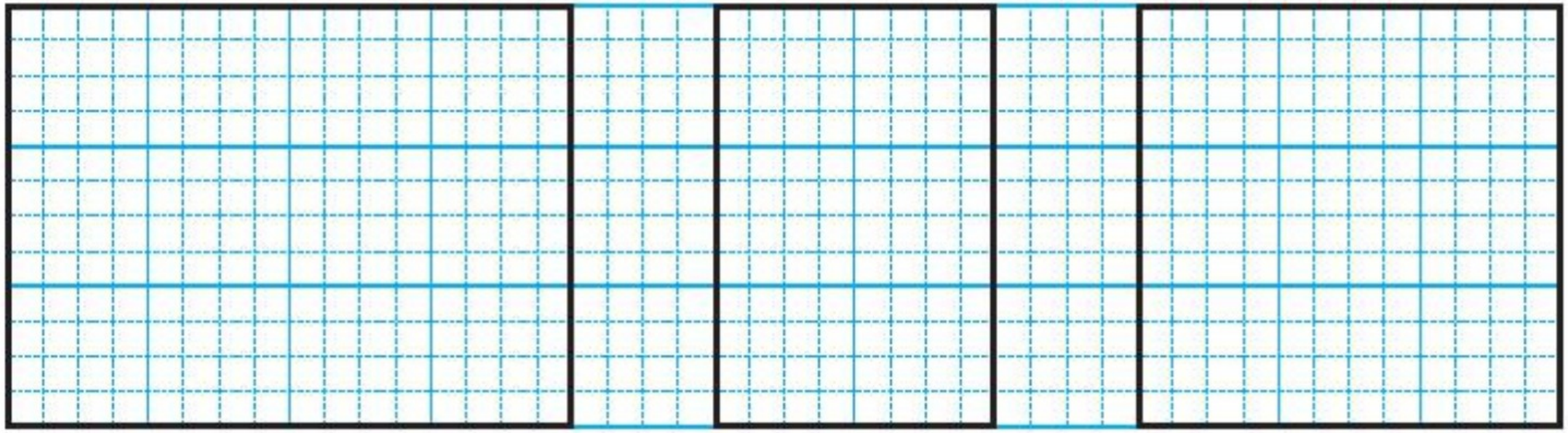

Vẽ hình chữ nhật và hình vuông theo mẫu?

CẢM ƠN